Mi nombre es: _____

La decena

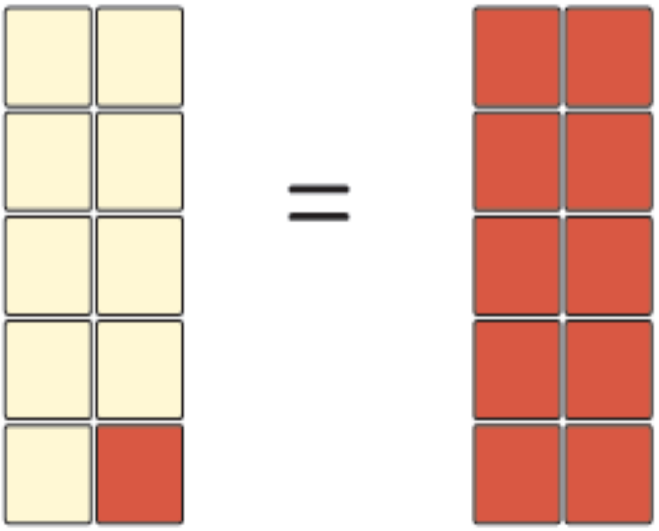

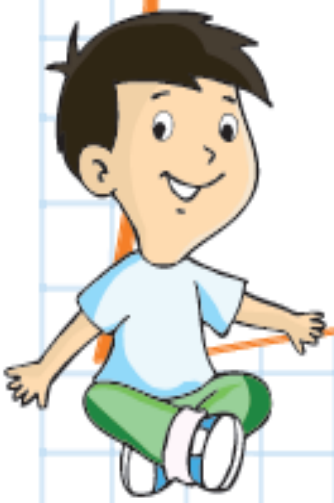

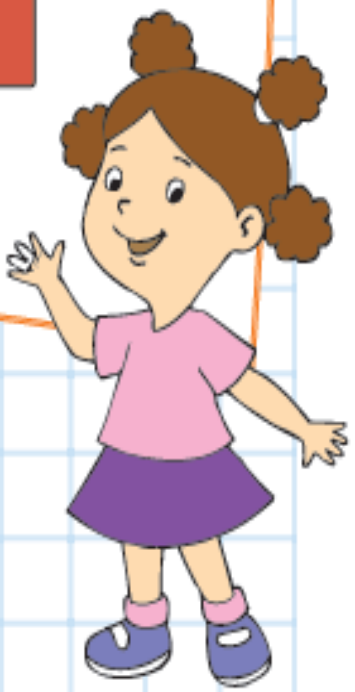

1 decena son 10 unidades

Mi nombre es: _____

La decena

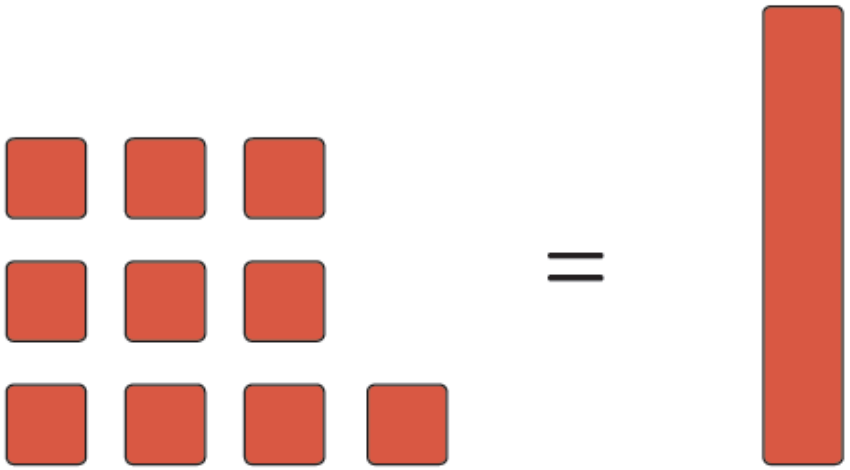

10 unidades = 1 decena

Decena	Unidades
1	0

10 unidades una decena

Una decena son 10 unidades.

1 decena = 10 unidades <..> 1D =10U

Mi nombre es: _____

La decena

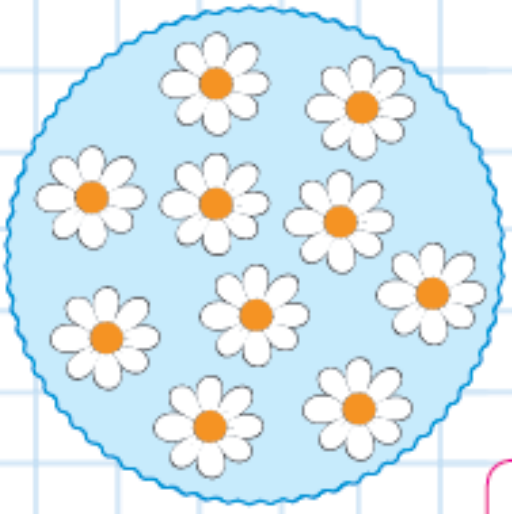

En cada recuadro agrupa los elementos de 10 en 10; luego, escribe el número de decenas que encontraste.

Decena	Unidades
1	0

10 unidades = 1 decena

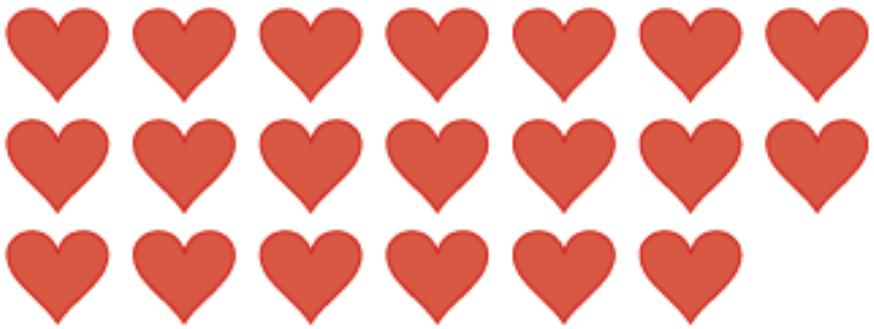

decenas

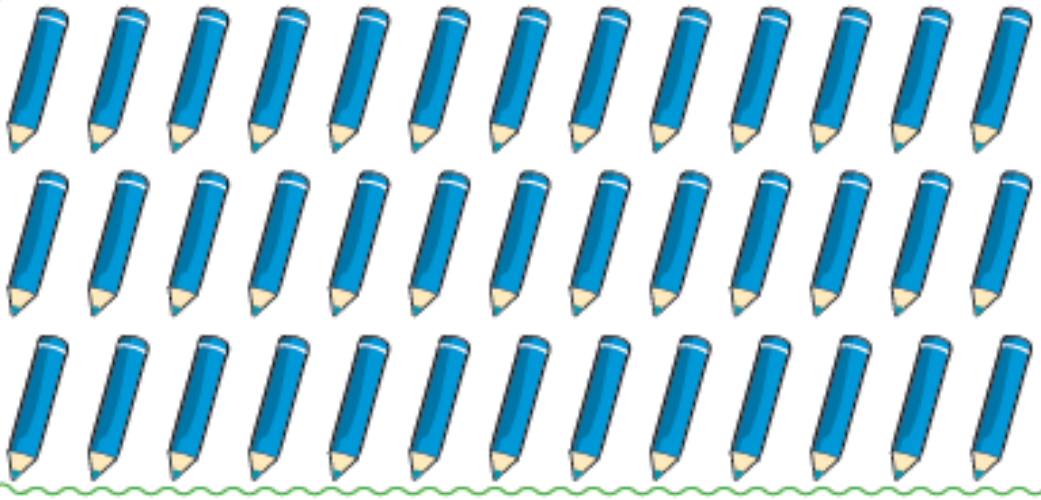

decenas

Mi nombre es: _____

La decena

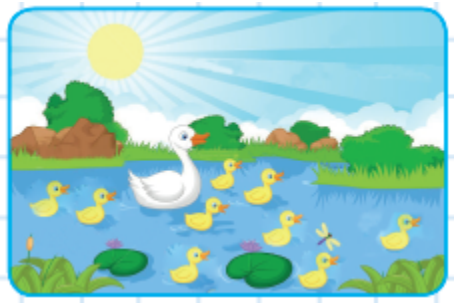

Dibuja una decena de pelotas en un conjunto y en el otro una decena de pelotas.

10

Mi nombre es: _____

Rodea una decena y escribe cuantos hay.

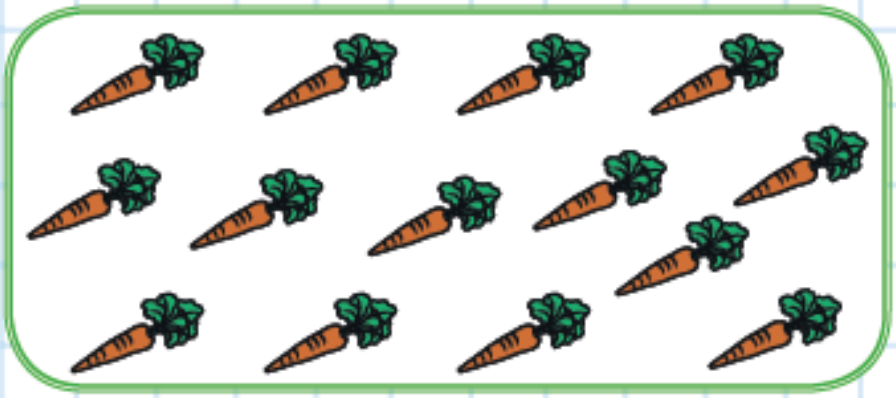

Decenas Unidades

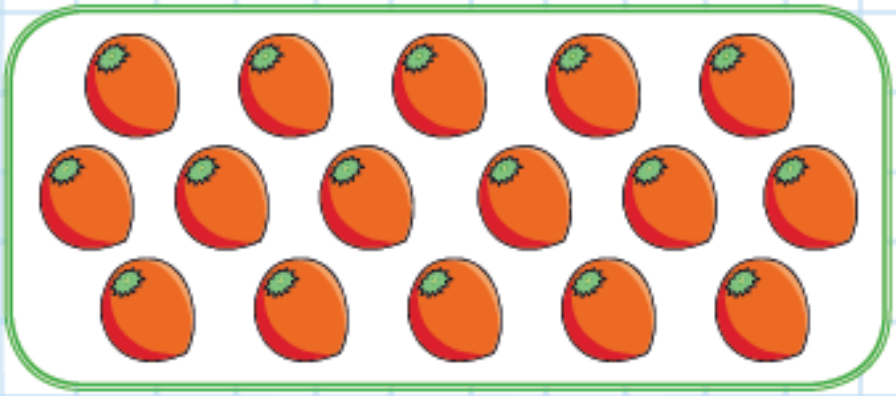

Decenas Unidades

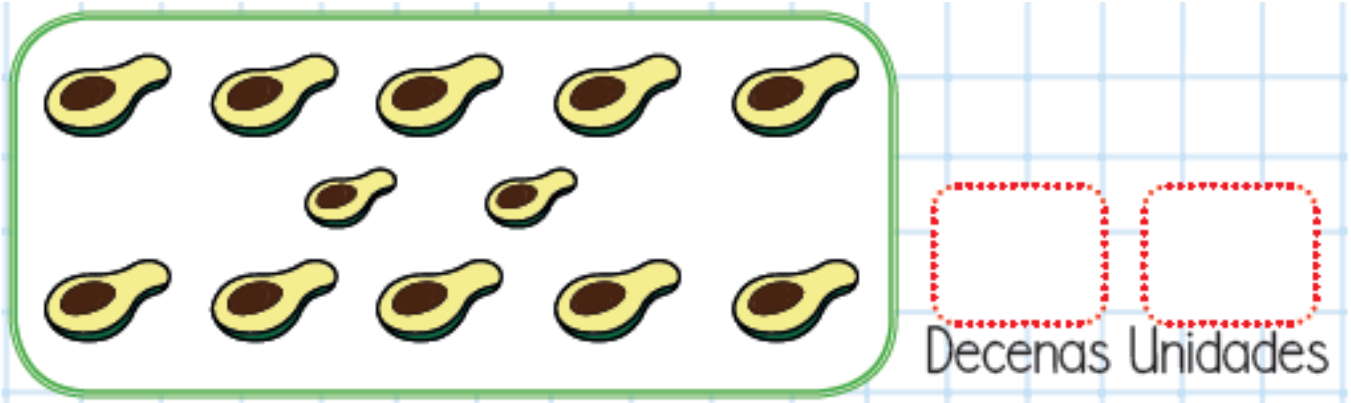

Decenas Unidades

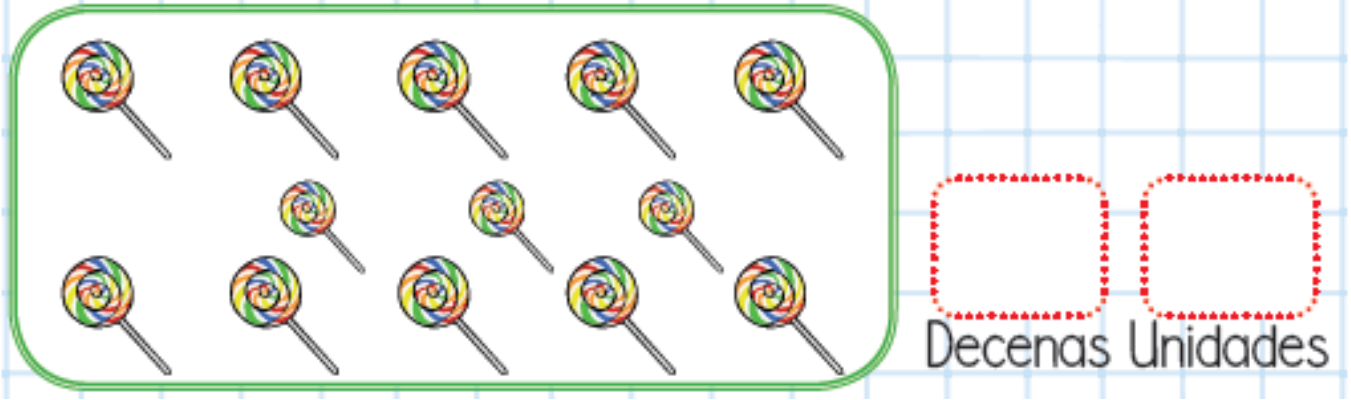

Decenas Unidades